INVESTICE DO ROZVOJE VZDĚLÁVÁNÍ

Rozlušti geometrickou zprávu

VY_42_ INOVACE_51

VZDĚLÁVACÍ OBLAST: Matematika a její aplikace
VZDĚLÁVACÍ OBOR: Matematika
ROČNÍK: První

Pracovní list z matematiky

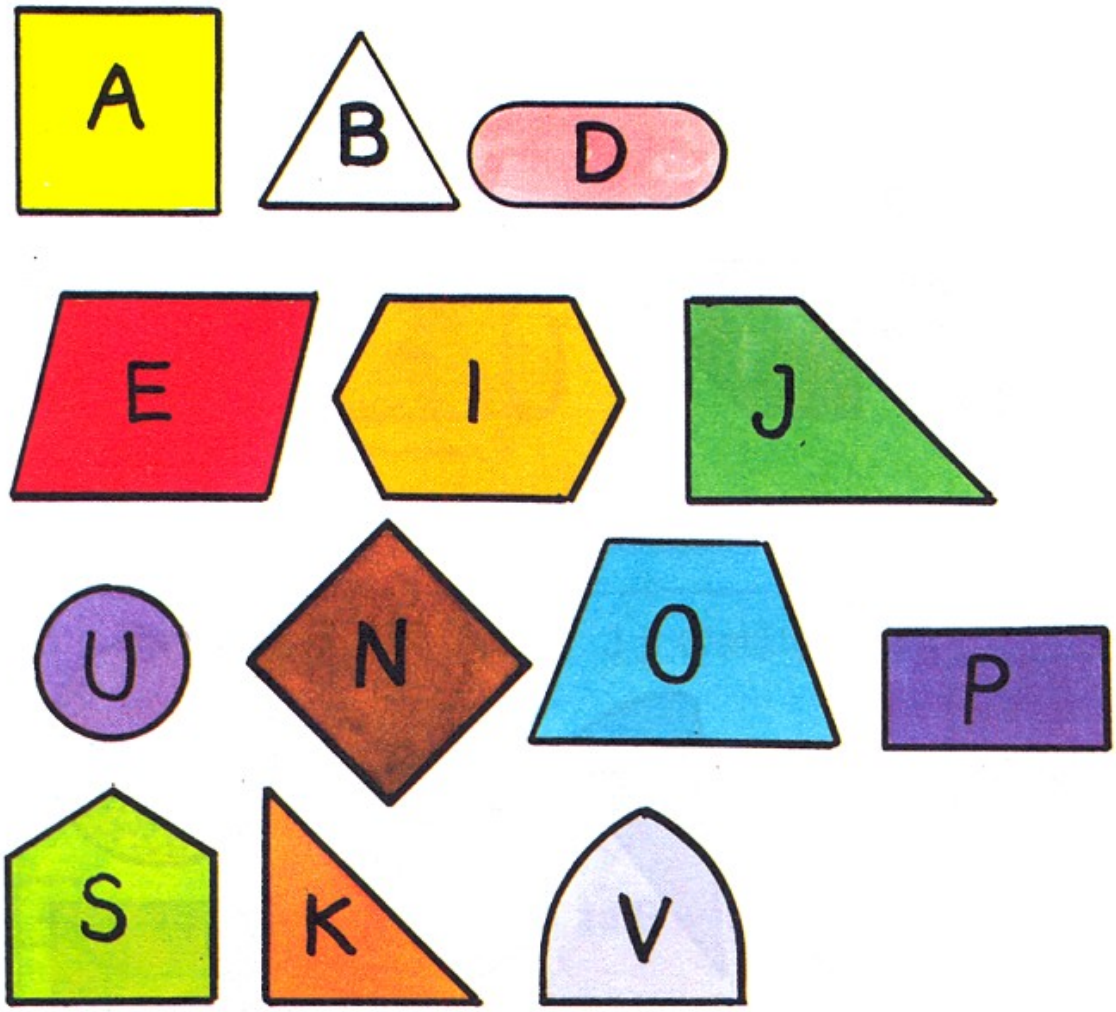

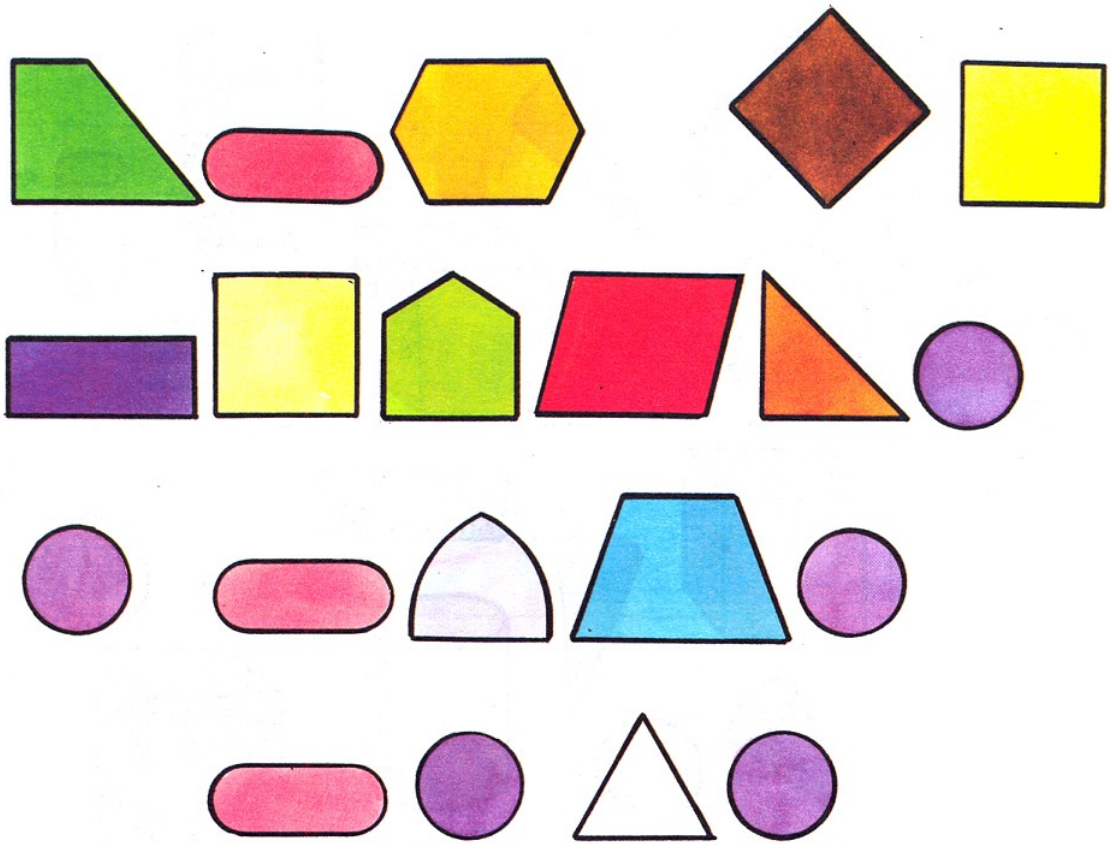

Rozstříhej si tvary, vytvoř si z nich obrázek a nalep do rámu obrazu

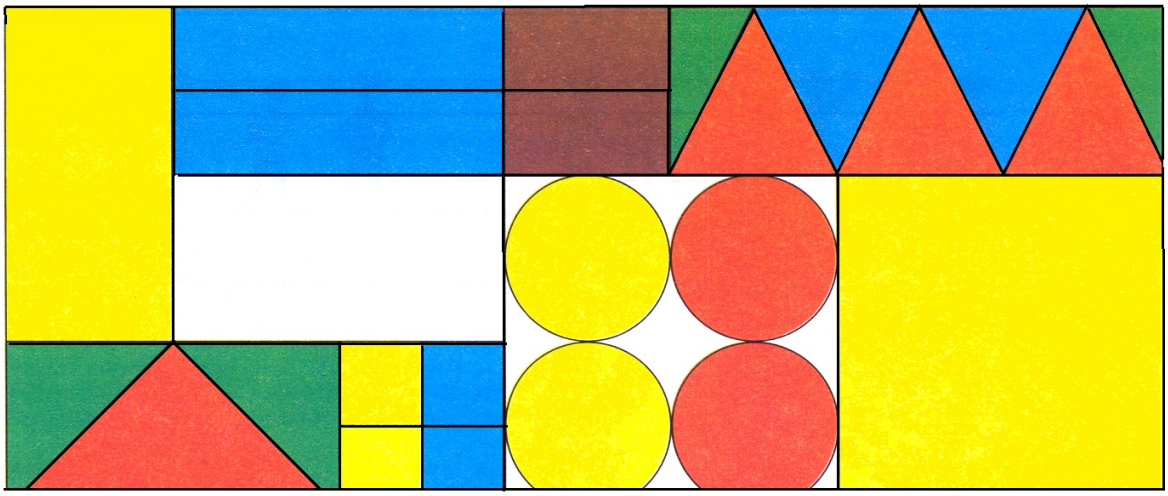

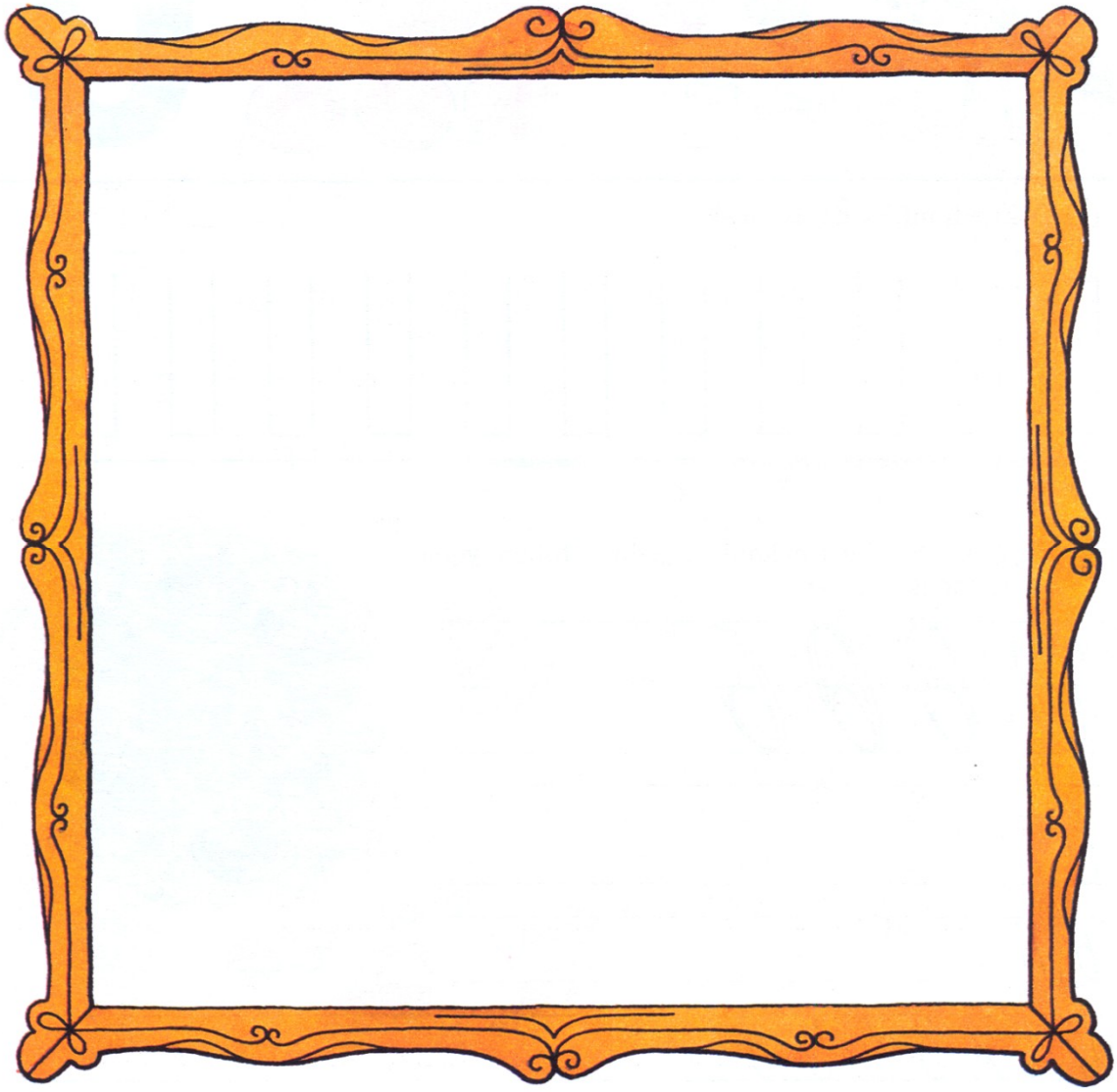

ŘEŠENÍ:

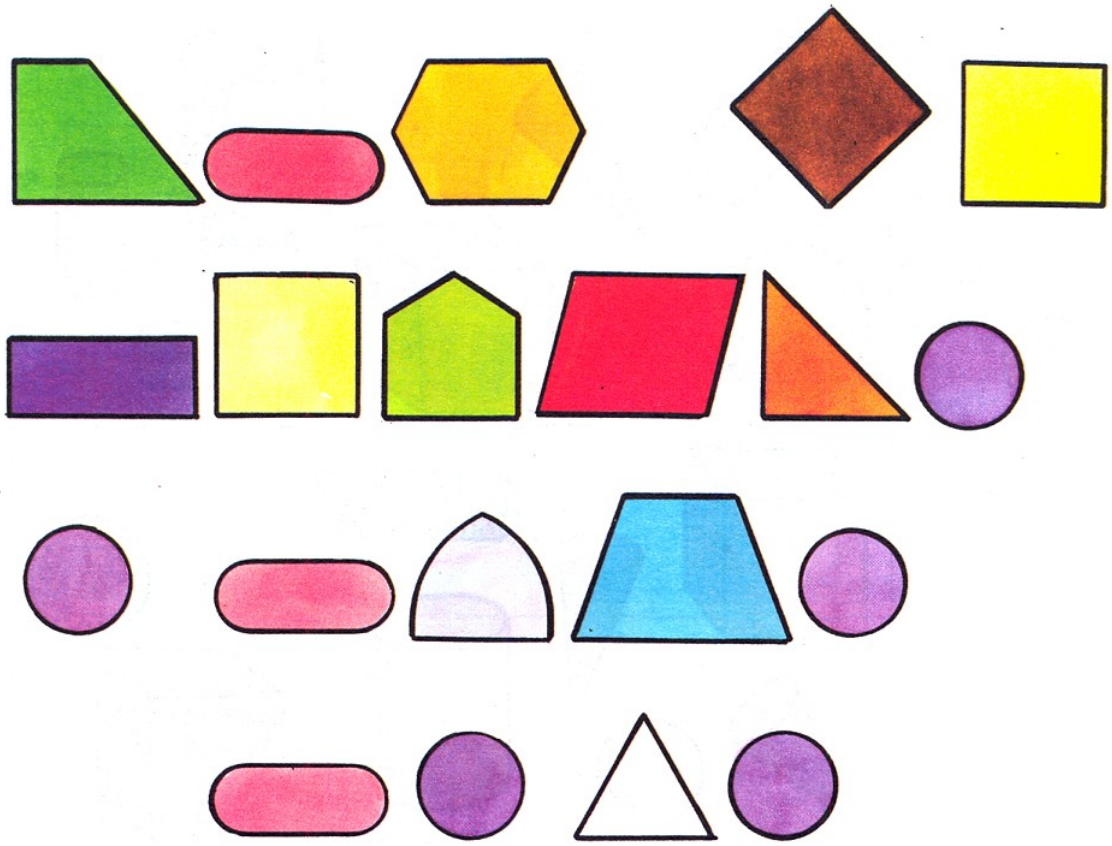

JDI NA PASEKU U DVOU DUBŮ

Autor: Věra Ptáčková
Období vytvoření VM: 22.3. 2012
Ročník: 1.
Vzdělávací oblast: Základní vzdělávání, 1.stupeň-1.období
Vzdělávací obor: Geometrie v rovině a prostoru
Téma: Geometrické tvary
Klíčová slova: Čtverec, trojúhelník, obdélník, kruh
Anotace: Žáci pojmenovávají geometrické tvary. Podle vlastní představivosti si udělají obrázek z geometrických tvarů. Je možno vytisknout na tvrdší papír, rozstříhat na jednotlivé tvary a vytvořit obrázek do rámu-není nutné použít všechny tvary.