INVESTICE DO ROZVOJE VZDĚLÁVÁNÍ

Poznáš geometrické tvary a tělesa

VY_42_ INOVACE_68

VZDĚLÁVACÍ OBLAST: Matematika a její aplikace
VZDĚLÁVACÍ OBOR: Matematika
ROČNÍK: První

Pracovní list z geometrie

Poznáš správně geometrické tvary a tělesa?

1.

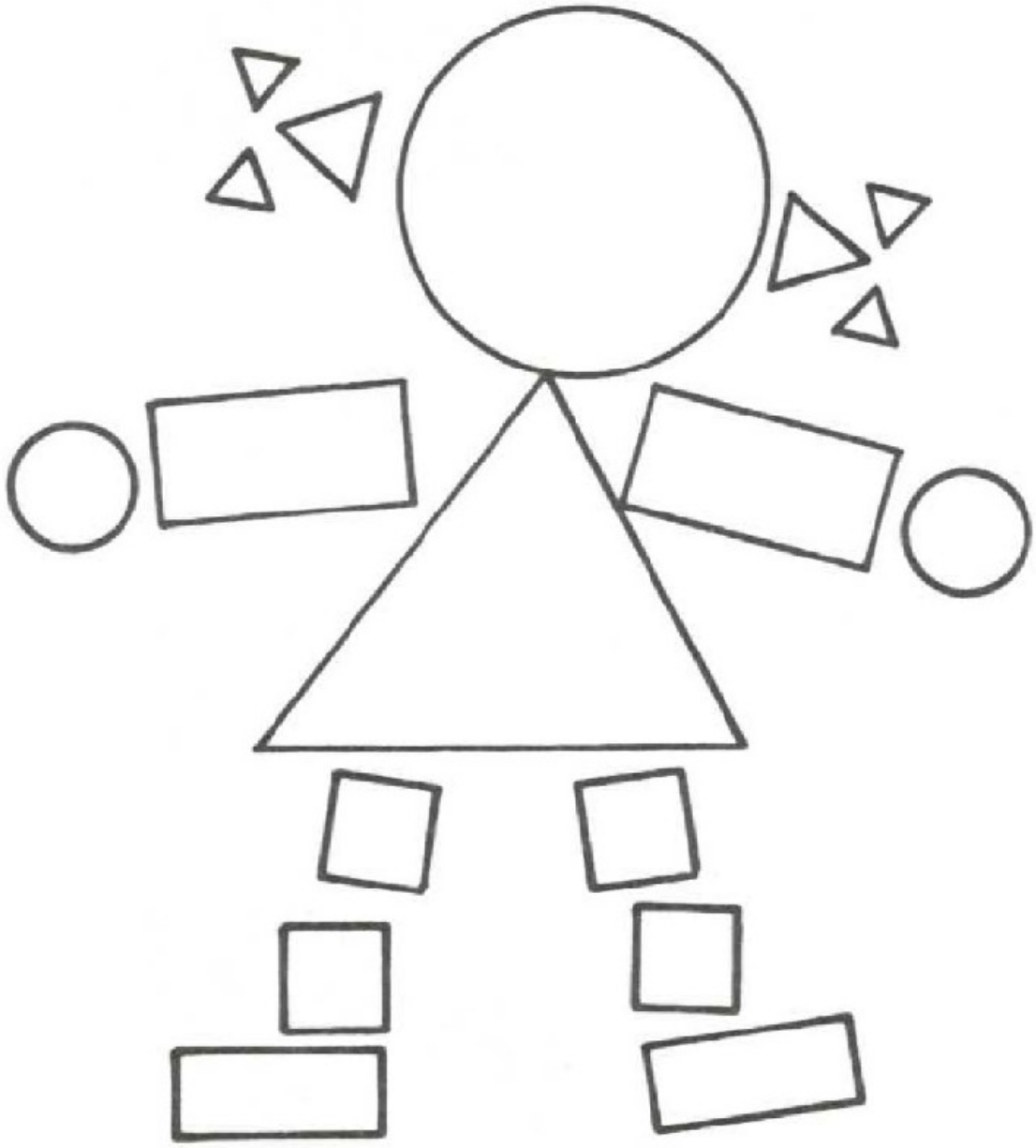

GEOMETRICKÉ TVARY:

.

2.

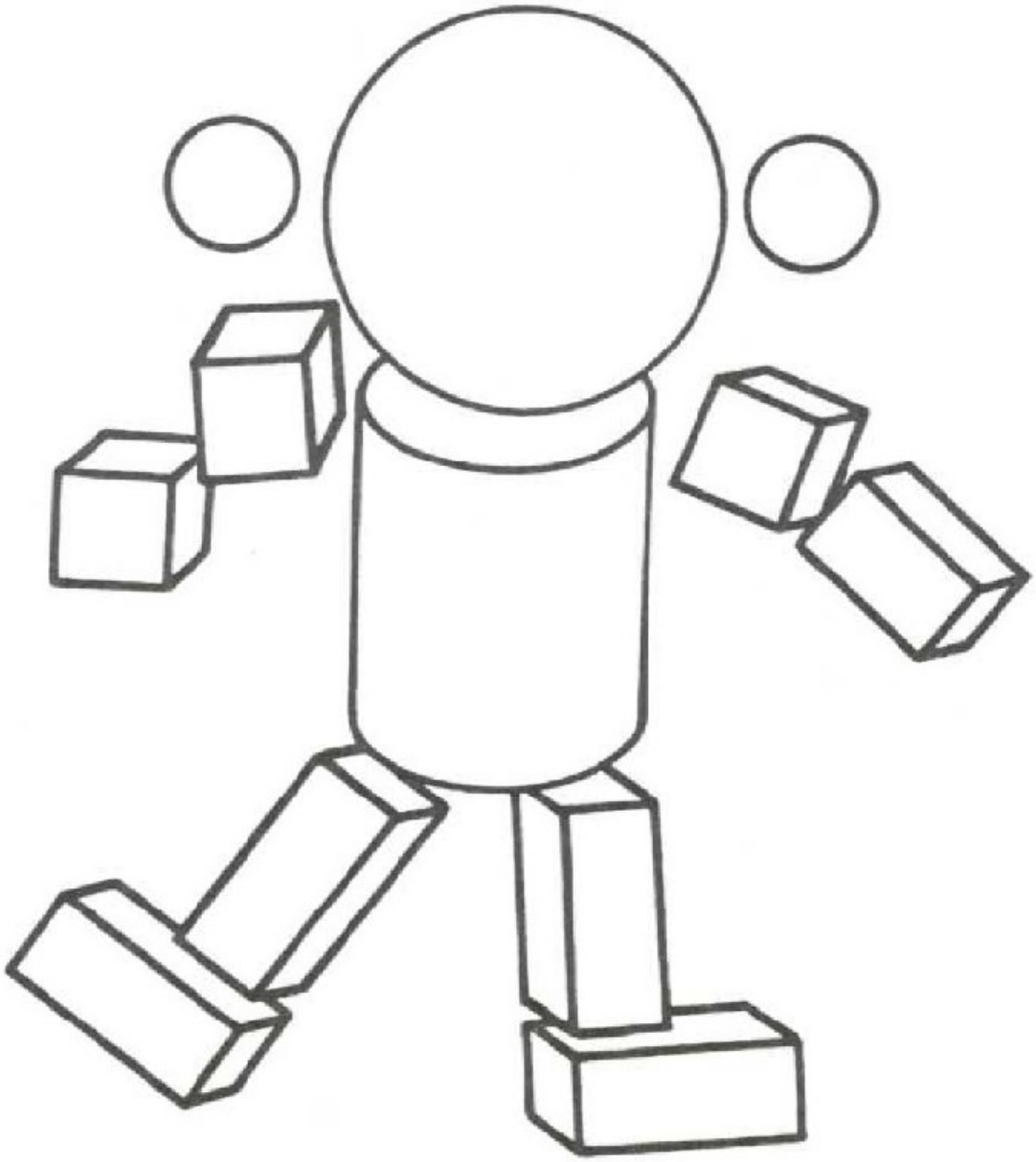

GEOMETRICKÁ TĚLESA

KRYCHLE VYBARVI ZELENĚ
KOULE VYBARVI ORANŽOVĚ
KVÁDR VYBARVI HNĚDĚ
VÁLEC VYBARVI MODŘE

Vybarvi si sám (a) podle vlastního výběru tak, aby stejná tělesa byla stejnou barvou.

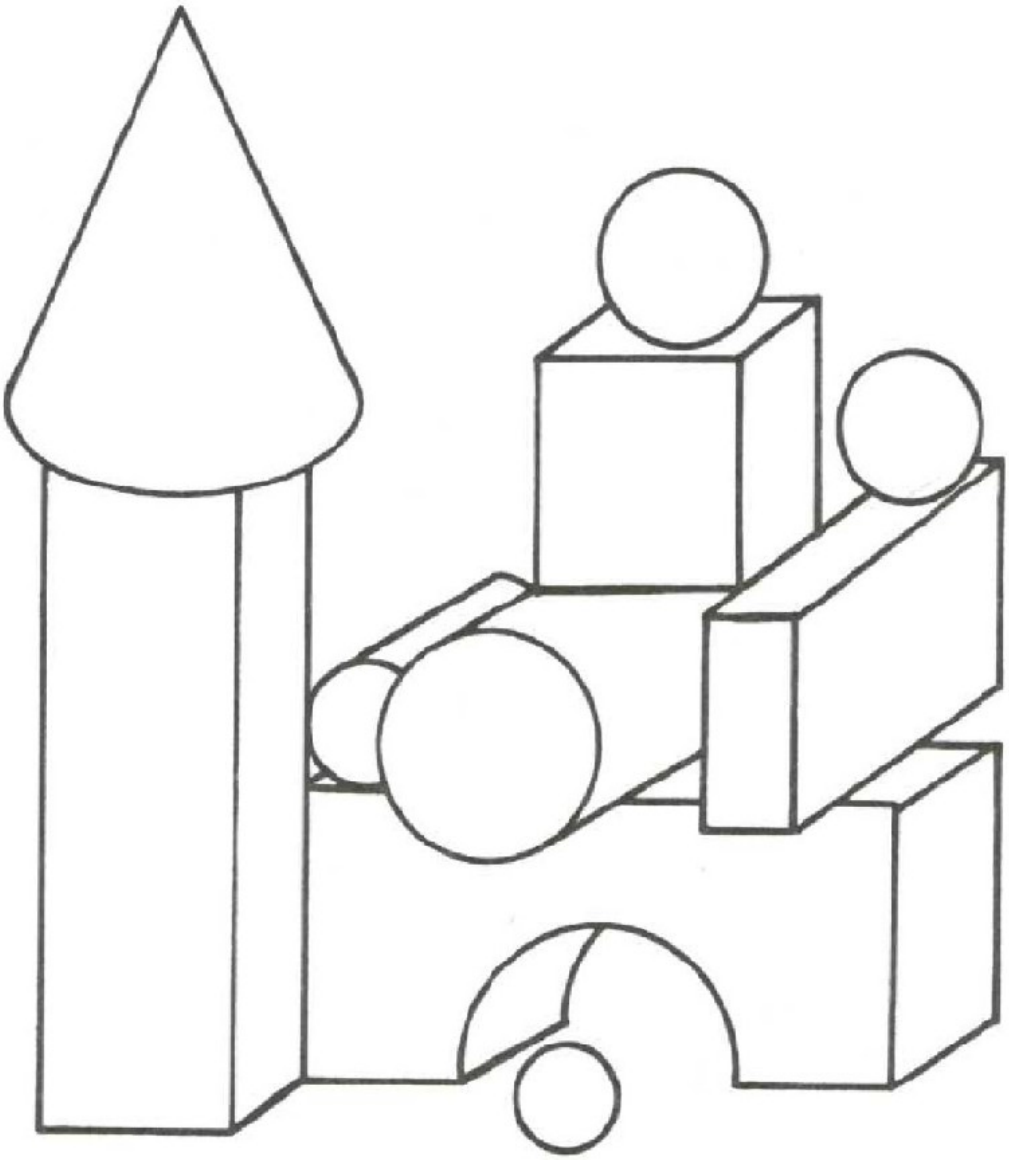

Ke každému názvu tělesa udělej čárku stejnou pastelkou

KRYCHLE
KOULE
VÁLEC
KVÁDR
KUŽĚLESO, KTERÉ NEZNÁŠ, NECH BÍLÉ (NEVYBARVENÉ)

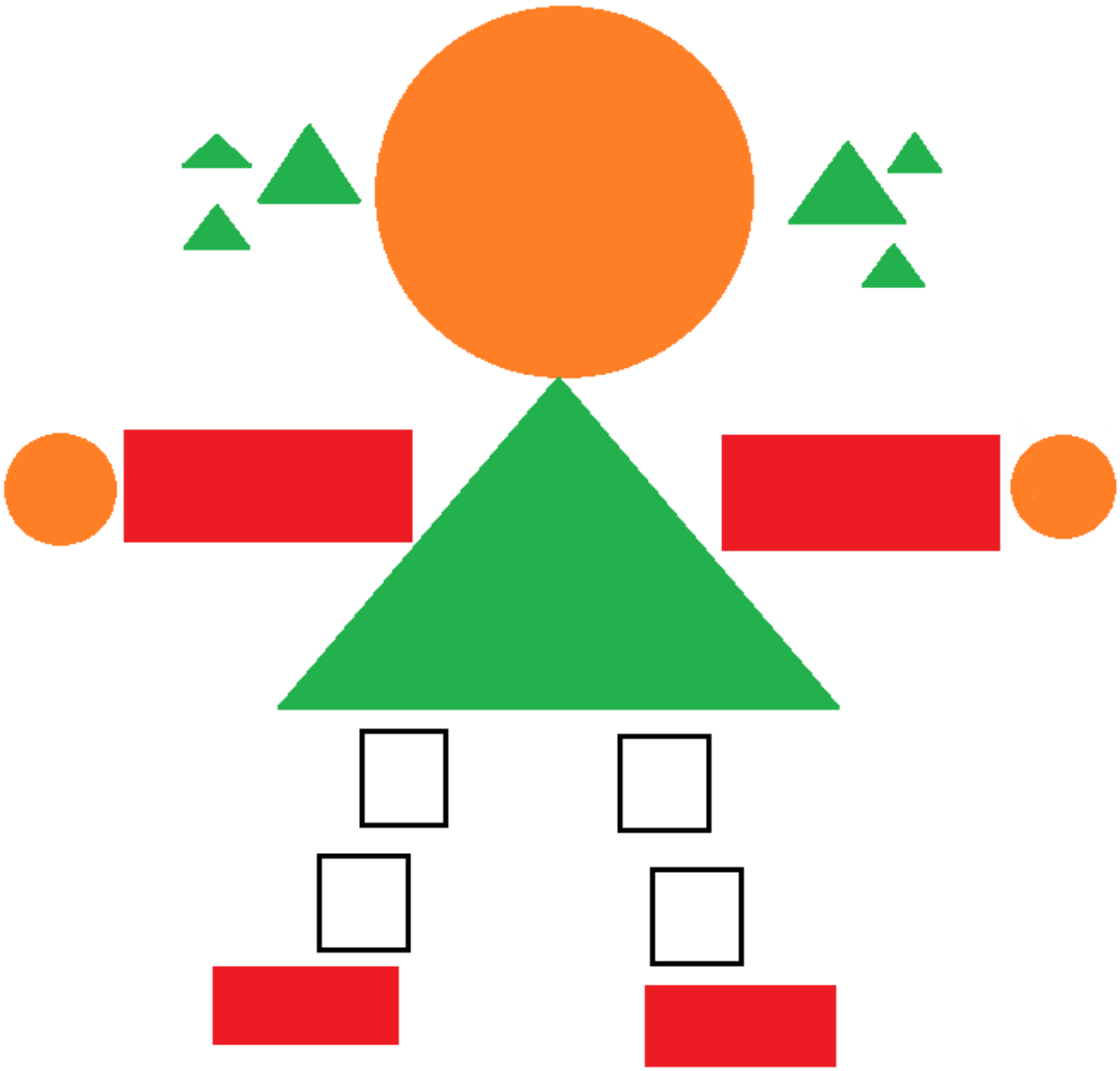

ŘEŠENÍ:

TROJÚHELNÍKY VYBARVI ZELENĚ

KRUHY VYBARVI ORANŽOVĚ

ČTVERCE NECH BÍLÉ

OBDÉLNÍKY VYBARVI ČERVENĚ

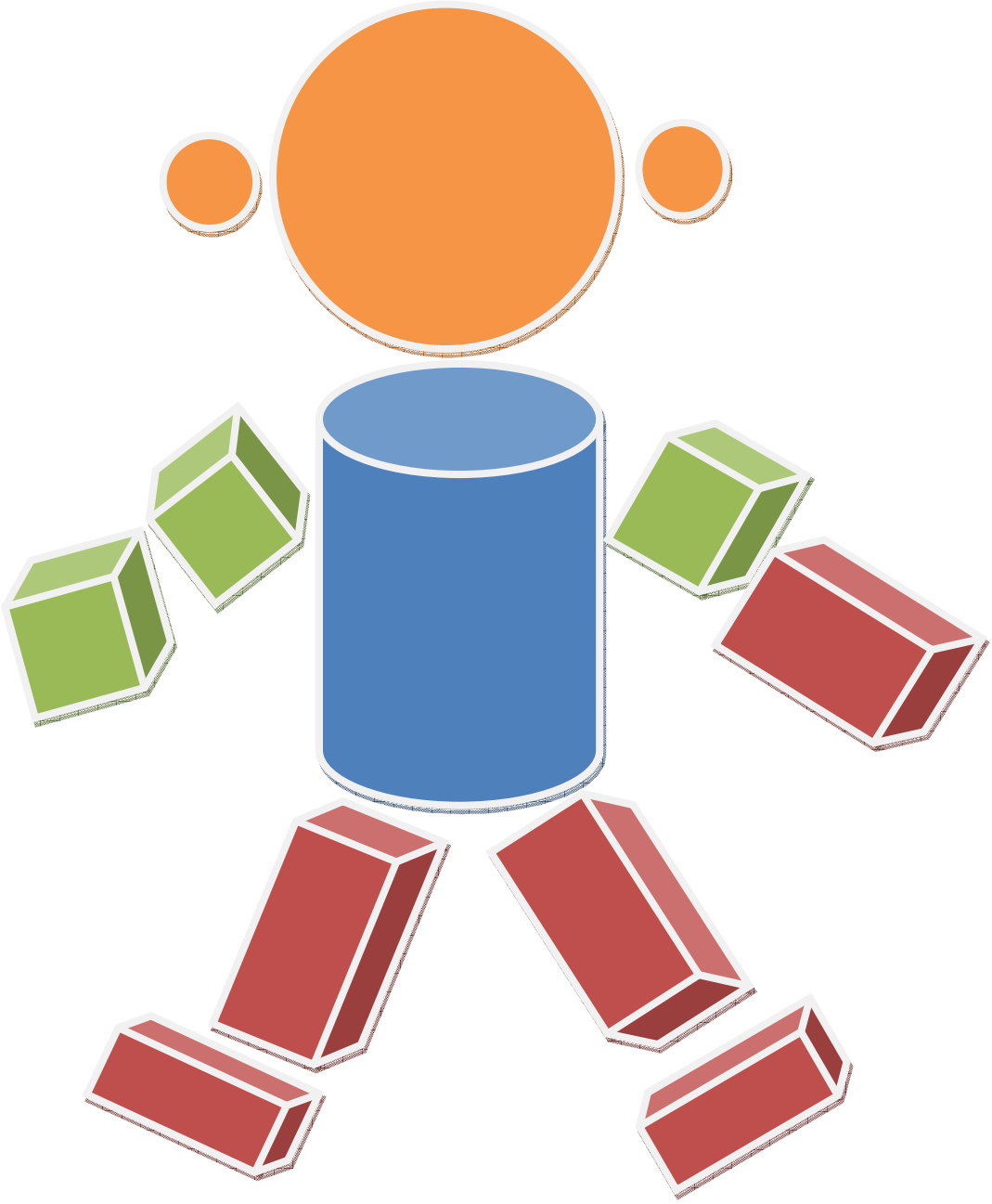

KRYCHLE VYBARVI ZELENĚ
KOULE VYBARVI ORANŽOVĚ
KVÁDR VYBARVI HNĚDĚ
VÁLEC VYBARVI MODŘE

Autor: Věra Ptáčková

Období vytvoření VM: 23.2. 2012

Ročník: 1.

Vzdělávací oblast: Základní vzdělávání, 1.stupeň-1.období

Vzdělávací obor: Geometrie v rovině a prostoru

Téma: Geometrické tvary a tělesa

Klíčová slova: Čtverec, kruh, trojúhelník, obdélník, kvádr, krychle, koule, válec

Anotace: Žáci pojmenovávají geometrické tvary a tělesa, vybarvují je podle návodu. Poslední úkol si budou vybarvovat podle vlastního výběru a musí najít geometrické těleso, které ještě neznají.